ÖSYM

T.C. Ölçme, Seçme ve Yerleştirme Merkezi

TÜRKİYE VE ORTA DOĞU AMME İDARESİ ENSTİTÜSÜ YÜKSEK LİSANS PROGRAMLARINA GİRİŞ SINAVI

04 MAYIS 2013 CUMARTESİ

Bu testlerin her hakkı saklıdır. Hangi amaçla olursa olsun, testlerin tamamının veya bir kısmının Merkezimizin yazılı izni olmadan kopya edilmesi, fotoğrafının çekilmesi, herhangi bir yolla çoğaltılması, yayımlanması ya da kullanılması yasaktır. Bu yasağa uymayanlar gerekli cezai sorumluluğu ve testlerin hazırlanmasındaki mali külfeti peşinen kabullenmiş sayılır.

AÇIKLAMA

1. Bu kitapçıkta **Genel Yetenek ve Genel Kültür Testi** ile **Alan Bilgisi Testi** bulunmaktadır.
2. Bu iki test için verilen toplam cevaplama süresi **150 dakikadır (2,5 saat).**
3. Bu kitapçıktaki her sorunun sadece bir doğru cevabı vardır. Bir soru için birden çok cevap yeri işaretlenmişse o soru yanlış cevaplanmış sayılacaktır.
4. İşaretlediğiniz bir cevabı değiştirmek istediğinizde, silme işlemini çok iyi yapmanız gerektiğini unutmayınız.
5. **Bu sınavın değerlendirilmesi doğru cevap sayısı üzerinden yapılacak, yanlış cevaplar dikkate alınmayacaktır.**
6. Cevaplamaya istediğiniz sorudan başlayabilirsiniz. Bir soru ile ilgili cevabınızı, cevap kâğıdında o soru için ayrılmış olan yere işaretlemeyi unutmayınız.
7. Sınavda uyulacak diğer kurallar bu kitapçığın arka kapağında belirtilmiştir.

ÖSYM

GENEL YETENEK VE GENEL KÜLTÜR TESTİ

1. Bu testte 60 soru vardır.
2. Cevaplarınızı, cevap kâğıdının Genel Yetenek ve Genel Kültür Testi için ayrılan kısmına işaretleyiniz.

1. Roman yazmak biraz da dilin sesini aramaktır. Yazmanın sürekliliğini sağlayan, yaratıcılığın önünü açan da o sestir. Bir avcı gibi bunun ardına takılıp gidersiniz. Bir mühendis gibi planlar, krokiler yapıp romanı kurabilirsiniz. Ama o ses, o tını yoksa yazamazsınız. Dilin büyüsü de oradadır.

Bu parçadaki altı çizili sözle anlatılmak istenen aşağıdakilerden hangisidir?

A) Çok boyutlu düşündürmek
B) Dili kurallarına uygun kullanmak
C) Denenmemiş olanı ortaya koymak
D) Yabancı sözcüklerden uzak durmak
E) Dilin ahengini yakalamaya çalışmak

2. Her sanatçı, hayatının bir döneminde, kendi avucundan içtiği suyun tadına varana kadar başka sanatçıların avucundan bir yudum da olsa su içmiştir.

Bu cümlede geçen "kendi avucundan içtiği suyun tadına varmak" **sözüyle sanatçılara ilişkin olarak aşağıdakilerden hangisi anlatılmak istenmiştir?**

A) Eserlerinde derinliği yakalayabilmek
B) Özgün bir üslup oluşturmak
C) Başka sanatçılara örnek olabilmek
D) Farklı düşüncelerden yararlanmak
E) Yankı uyandıracak eserler ortaya koymak

3. Mevcut sanat eserlerinden hareketle çeşitli sınıflandırmalara gitmek, birtakım akımların çatısını kurmak, neyin sanat sayılması gerektiğini, yalnızca var olanlar bağlamında ve onlarla sınırlı tutarak tartışmak, sanat açısından sakıncalı bir tutumdur.

Bu cümleye dayanarak aşağıdaki genellemelerden hangisi yapılabilir?

A) Sanat özgür olmalı, kalıplara indirgenmeye çalışılmamalıdır.
B) Bir eseri en iyi değerlendirecek kişi, sanatçının kendisidir.
C) Kurgulama esnasında ayrıntılarla uğraşmak, eseri kısırlaştırır.
D) Sanat eserleri, araştırma malzemesi olarak görülmemelidir.
E) Sanatçı, kurduğu özgün dünyayla kendi varlığına anlam katar.

4. (I) Ahlak adına yapılan ufak tefek düzeltiler bir yana bırakılırsa Servet-i Fünun Dergisi'ne gelen yazılar üzerinde Tevfik Fikret'in herhangi bir eleştirisi yoktu. (II) Onun en çok önem verdiği şey, yazımdı; yazımda tutarlılık arardı ve bütün müsveddeleri kurşun kalemle düzeltirdi. (III) Gene de bütün bu çalışmalar amacına tam ulaşmazdı. (IV) Dizgicilerin de kendilerine özgü bir yazım tutumları vardı. (V) Müsvedde nasıl yazılmış olursa olsun onlar yine bildikleri yazım kurallarına uyarlardı. (VI) Fikret, yorulmak bilmez bir çabayla, dizgicilerin alışkanlıklarına da savaş açmıştı.

Bu parçadaki numaralanmış cümlelerin hangisinden başlayarak Tevfik Fikret'in yazım konusundaki çalışmalarının istenen sonucu vermemesinin nedenleri açıklanmıştır?

A) II. B) III. C) IV. D) V. E) VI.

ÖSYM

5. Edebî bir metne edebî niteliğini veren en önemli özellik, dilidir. Gerçekçi bir edebiyat metninde dil, gerçeği yansıtmanın en önemli aracıdır. Jakobson'un, "Edebîliğin asıl belirtisi, bir sözcüğün sözcük olarak algılanmasında değil; sözlerin ve düzenlenişlerinin, anlamlarının, iç ve dış biçimlerinin bir araya geldiğinde değer kazanmalarında yatar." sözünü hatırlatıyor bu durum.

Jakobson'un bu parçada geçen sözüyle, edebiyatla ilgili olarak asıl anlatılmak istenen aşağıdakilerden hangisidir?

A) Sözcüklerin yeri ve bunlar arasındaki çok yönlü ilişki önemlidir.

B) Duygu ve düşüncelerin eksiksiz anlatımı için uygun sözcükler bulunmalıdır.

C) Eserin anlaşılır olması için sık kullanılan sözcüklerden yararlanılmalıdır.

D) Eserin anlatım gücü ile oluşturduğu etki arasında paralellik söz konusudur.

E) Okurun dil duyarlığının gelişmesi, eserdeki kelimeler arası bağlantıları kurabilmesiyle ilişkilidir.

6. (I) Teknoloji hızla geliştikçe iletişim kanalları da zenginleşiyor. (II) Dijital iletişim ve sosyal medya, artık birçok kurum için olmazsa olmazlardan. (III) Yurt dışında olduğu gibi artık Türkiye'de de kültür ve sanat kurumları dijital iletişim kanallarını kullanıyor. (IV) Müzelerin, galerilerin, fuarların ve festivallerin tanıtımı için, sosyal medya kanalları, akıllı telefon ve tablet uygulamaları söz konusu. (V) Kısaca kültür ve sanat etkinlikleri açısından sosyal medya önlenemez bir yükselişte.

Bu parçadaki numaralanmış cümlelerle ilgili olarak aşağıda verilenlerden hangisi <u>yanlıştır</u>?

A) I. cümlede, bir koşula bağlı sonuç ortaya konmaktadır.

B) II. cümlede, zorunluluk hâline gelmiş bir durum dile getirilmektedir.

C) III. cümlede, teknolojiyi kullanmada öteki ülkelerin gerisinde kalındığı belirtilmektedir.

D) IV. cümlede, çeşitli yerlerde kullanılan teknolojik olanaklar sıralanmaktadır.

E) V. cümlede, teknolojik gelişmelerin bugünkü durumundan söz edilmektedir.

7. Geçmişleri MÖ <u>11'inci</u> (I) yüzyıla kadar uzanan Karyalılar Anadolu'nun yerli halklarından biri. Aydın, Muğla arasındaki bölgede bir uygarlık kurdular. Dorların gelmesiyle <u>Menderes Nehri'yle</u> (II) Dalaman Çayı arasındaki iç bölgelere çekildiler. <u>Hititçe'yle</u> (III) bağlantılı bir dil konuşuyorlardı. MÖ <u>545'te</u> (IV) <u>Pers İmparatorluğu'nun</u> (V) egemenliği altına girdiler.

Bu parçadaki numaralanmış sözlerden hangisinin yazımı <u>yanlıştır</u>?

A) I. B) II. C) III. D) IV. E) V.

8. 29'u aktif olan 160 kadar volkanı, Gayzer Vadisi ve çağlayanıyla gezginlerin ilgisini çeken bölge, 1996'da UNESCO <u>Dünya Mirası Listesi'ne</u> (I) alındı. <u>426 bin km^{2}lik yüz ölçümüyle</u> (II) (III) Türkiye'nin yarısından biraz daha büyük bir <u>yarımada</u> (IV) olan Kamkaçka'nın nüfusu yalnızca <u>üçyüz bin</u> (V).

Bu parçadaki numaralanmış sözlerden hangisinin yazımı <u>yanlıştır</u>?

A) I. B) II. C) III. D) IV. E) V.

9. Göreve başlamak için bu dilekçenin yürürlüğe girmesini beklemek zorundasın.

Bu cümledeki anlatım bozukluğu aşağıdakilerin hangisinden kaynaklanmaktadır?

A) "başlayabilmek" yerine " başlamak" sözcüğünün kullanılmasından

B) "çalışmaya" yerine "göreve" sözcüğünün kullanılmasından

C) "dilekçenizin" yerine "bu dilekçenin" sözünün kullanılmasından

D) "işleme konulmasını" yerine "yürürlüğe girmesini" sözünün kullanılmasından

E) "beklemen gerekiyor" yerine "beklemek zorundasın" sözünün kullanılmasından

10. (I) Divan şairi, kendisinin bir sanat adamı olduğunun farkındadır. (II) Bunu bildiği için de içinde bir kalıcılık kaygısı taşır. (III) Eserinin gelecek yüzyıllara uzanmasını, kendisi öldükten sonra adının anılmasını ister. (IV) Sanat adamı sonsuzluk isteği duyuyorsa gerçek bir sanat adamıdır. (V) Yoksa eserinde bir güzellik bulunsa bile kendiliğinden gelmiştir o güzellik, bir yaban çiçeği gibi. (VI) İstenilerek, düşünülerek ortaya konulmuş bir güzellik değildir bu.

Bu parça iki paragrafa ayrılmak istense ikinci paragraf hangi cümleyle başlar?

A) II. B) III. C) IV. D) V. E) VI.

11. Otobiyografiden başka bir türde yazarken kendimizi göz önüne sermekte pek cömert davranamayız. İnsanın kendi yaşamını bütün ayrıntılarıyla ortaya dökmek konusunda çekinceleri vardır. Yazdıklarımızın tümüyle bize ait sanılmasından, yargılanmaktan, ihanete uğramaktan korkarız. Aslında yazmak biraz da bu korkuları aşmakla ilgilidir. Duygularını arındırıp ayıklamayı, deneyimlerini bireyden topluma ulaştırmayı başaran yazar, kendi malzemesini ancak roman metninin dokusu ve mantığı içinde işleyerek kişisellikten uzaklaştırabilir.

Bu parçada asıl anlatılmak istenen aşağıdakilerden hangisidir?

A) Duygular, yazarının süzgecinden geçirilerek okuyucuya aktarılmalıdır.

B) Roman kişilerinin olduklarından farklı yansıtılması, yazarın eleştirilme ve yargılanma korkusundandır.

C) Yazmaya başlayan kişi, öncelikle kendi içsel yolculuğunu tamamlamalıdır.

D) Kendi deneyimlerinden yola çıkarak topluma bir mesaj iletebilen yazar, kalıcıdır.

E) Her kurmaca metin, az veya çok yazarının yaşamından izler taşır.

12. Çeviriyi sanattan çok, zanaat olarak görüyorum. Oluşturulmuş bir eseri bir başka dile aktarıyorsunuz. İşin içinde yaratıcılık elbette var ama asıl önemli olan işçilik. İşçiliğin ağırlığı, çevirdiğiniz esere göre değişiyor. Söz gelimi, açık bir anlatımı tercih eden James Thurber'dan bir öykü çevirmekle yoğun eserler veren William Faulkner'dan bir öykü çevirmek aynı şey değil.

Bu parçaya göre, aşağıdakilerden hangisi yazarın çeviri metinler ve çevirmenle ilgili düşüncelerinden biridir?

A) Zorluğun, yazarın dil ve anlatım tercihlerinden kaynaklandığını düşünür.

B) Okurun duygu ve düşünce dünyasını biçimlendirdiğine inanır.

C) Çağrışım yüklü sözcükler kullanarak okuru düşündürmeyi amaçlar.

D) İşini kolaylaştırmak için kendi diline yakın dillerdeki ürünleri tercih eder.

E) Tanınmış yazar ve eserlere öncelik verilmesi gerektiğini iddia eder.

ÖSYM

13. Warburg'un kütüphanesindeki kitaplar, alfabetik sıraya göre dizilmemiş veya konuya göre kataloglandırılmamış; aralarındaki ilişkiye göre düzenlenmişti. Çünkü Warburg'un asıl ölçütü şuydu: O, kitaplar arasında saptadığı ilişkileri not ediyordu. Bu bilgilere göre her kitap, bitişiğindeki kitabın yani komşusunun içerdiği bilgileri tamamlamada birer adımdı.

Bu parçadan Warburg'un kütüphanesiyle ilgili olarak aşağıdakilerin hangisi çıkarılabilir?

A) Kitapların hepsi, tek bir konu üzerine yazılmıştır.

B) Aynı raftaki kitapların tümü okunarak bir konuda ayrıntılı bilgi edinilebilir.

C) Benzersiz kitapları barındırmasıyla dikkatleri toplamıştır.

D) Kendi dönemi içerisinde zenginliğiyle ilgi çekmiştir.

E) Her kitap, üzerine yapılan değerlendirmelere göre raflardaki yerini almıştır.

14. Editörlük, Türkiye'de henüz hakkıyla yapılan bir meslek değil. Bunda elbette ülkemizdeki yayıncılık sektörünün, Batı'ya göre henüz emekleme aşamasında olmasının etkisi büyük. Ama yine de bu, mesleğin farklı katmanlarını düşündüğüm zaman pek kolay gerçekleşir gibi gelmiyor bana. Çünkü kitap editörlüğü tek yönlü bir iş değil. Bu mesleğin de farklı kulvarları var ancak bu işlerin çoğu, yayınevlerinde tek bir kişinin omzuna yükleniyor.

Bu sözler, aşağıdaki sorulardan hangisine karşılık olarak söylenmiş olabilir?

A) Yazarlık atölyeleri gibi editörlük atölyelerinin de oluşturulması yararlı olur mu?

B) İyi bir editör olabilmenin belirli bir ölçütü var mıdır?

C) Siz de yazıyorsunuz, metinlerinizi bir editöre teslim ettiğinizde hangi beklentiler içinde olursunuz?

D) Ülkemizde editörlüğün bugünkü durumuna baktığınızda sizi en çok rahatsız eden nedir?

E) Editörlüğün geleceğini, ülkemizdeki durumundan hareketle nasıl değerlendiriyorsunuz?

15. Hangi tür eserlerden hoşlanır yalın kat okurlar? Dümdüz anlatımlı; dokusunda boşluklar, belirsizlikler bulunmayan, tek boyutlu eserlerden. Özellikle de olaya dayalı olanlardan. "Şimdi ne olacak, nasıl bir sonla bitecek?" sorularının ardına düşmeyi sever. Okurken sözcüklerin, tümcelerin zihninde oluşturduklarını bir yana bırakıp sürat koşusuna çıkmış bir koşucu gibi bir sayfadan ötekine hızla geçerek çekim alanına girdiği soruların yanıtını bulmaya çalışır.

Bu parçaya göre yalın kat okur, aşağıdakilerin hangisiyle <u>nitelendirilemez</u>?

A) Serüvene ağırlık verilmiş metinlerden hoşlanan

B) Olayların akışını izleyen ama tümcelerin çağrışımsal anlamlarını önemsemeyen

C) Kendisini heyecanlandıran şeyleri öğrenme isteği ağır basan

D) Merak duygusunu canlı tutan eserlerden hoşlanan

E) Ucu açık ve yoruma dayalı anlatımları yeğleyen

16. ----. Etkili bir dille yazılmış nutuktan günlük konuşmaya, okuyucuda güzel izlenimi bırakan bir yazıdan herhangi bir gazete haberine kadar her türlü yazı, dil ürünü olduğundan edebiyatın kapsamında yer alır. Söz gelimi, sanat değeri taşıyan bir roman nasıl bir edebiyat eseri sayılıyorsa bir hukuk veya tıp eseri de bu anlayışa göre bir edebiyat eseridir. Hukuk veya tıp bilimleri anlamına gelen hukuk edebiyatı, tıp edebiyatı gibi terimler bu anlayıştan doğmuştur.

Bu parçanın başına düşüncenin akışına göre, aşağıdakilerden hangisi <u>getirilemez</u>?

A) Sanatsal bir amacı olsun veya olmasın, dile dayalı her eser edebiyatın sınırları içindedir

B) İnsanoğlunun duygu ve düşüncelerini yansıtan her türlü söz ve yazı edebiyat çerçevesi içine girer

C) Taşıdığı dil ve anlatım özelliği bakımından her ürünün edebiyatla bağlantısı vardır

D) Okuyucuyu kendisine çeken, sanatın daha baskın olduğu eserler edebiyat ürünü olarak anılırlar

E) Edebiyat eserinin çerçevesini belirleyen, her şeyden önce onun ortaya çıkmasını sağlayan dildir

ÖSYM

17. - 18. soruları aşağıdaki konuşma metnine göre cevaplayınız.

I. Gidiyormuşsunuz?

II. Maalesef… Gözüm arkada, kalbim burada, gidiyorum. Ne de olsa hayata burada gözümü açtım. Çok zor olacak benim için.

I. Bilirim, yıllar evvel aynı durumu ben de yaşadım.

II. Bir insanın bir kenti terk edip gitmesi, sıradan bir olay değilmiş. Benliğinin oluşumunda, hayatı yorumlayışında, anılarında derin izler bırakan bir kenti terk etmek… "Herkesin bir ilk kenti vardır." der Calvino. Bulunduğum öbür kentleri değerlendirirken burası mihenk taşım olmuştu benim.

I. ----.

II. Yok, ben öyle düşünmüyorum, işin doğrusu düşünmek istemiyorum.

I. Neyse şimdi ne desem kabullenmen zor. Ben de başta aynı duyguları yaşadım fakat ayrıldıktan sonra bir daha hiç gitmedim.

17. Yukarıdaki konuşmada boş bırakılan yere düşüncenin akışına göre, aşağıdakilerden hangisi getirilmelidir?

A) Gideceğin yeri burayla sakın kıyaslama yoksa yeni yerine ömür boyu alışamazsın

B) Bana göre, "Bu kentten gidiyorum." diyen bir insan aynı zamanda "Bu kente küsüyorum." da demiş olmaktadır

C) Bugün gözyaşları içinde ayrıldığın bu kente, ileride bir gün mutlulukla döneceksin

D) Her kentin kendine özgü özellikleri vardır ama burası gerçekten unutulmuyor

E) Geride bıraktıklarına üzüleceksen şimdiden vazgeç, derim

18. Yukarıdaki konuşmadan, kenti terk eden kişinin söz konusu kentle arasındaki ilişki ile ilgili olarak aşağıdakilerin hangisi <u>çıkarılamaz</u>?

A) Ayrılmak zorunda olduğu

B) Burada doğduğu

C) Kişiliği üzerinde etkileri bulunduğu

D) Ona ait çokça anısının olduğu

E) Burada, kırıldığı insanların bulunduğu

ÖSYM

19. - 20. soruları aşağıdaki parçaya göre cevaplayınız.

Dönüp dönüp okuma isteğimi perçinleyen bir söz ırmağıdır Salâh Birsel'in anlatıcılığı. Evet, şiirle başlayan yolculuğunu deneme ve günlükte sürdürmüş, şiirden kopmamış, şiirin gizemli duruşunu öyküleyici bir anlatımla bu yeni çizgiye taşımış hep. Denemeleri ve günlükleriyle yol alırken bir gün aradım kendisini, kalkıp gittim. Deneme ve günlükleriyle tanıdığım Birsel'i konuşurken de görmek istiyordum. Evet, onunla ilk karşılaşmamızda da düşüncelerim değişmedi; yazan ve konuşan aynı kişiydi.

19. Bu parçadaki altı çizili cümleyle Salâh Birsel'e ilişkin olarak anlatılmak istenen aşağıdakilerden hangisidir?

A) Okurunu saran ve onda alışkanlık yaratan bir üslubu vardır.

B) İmgelerle yüklü, kolay anlaşılmayan bir anlatımı vardır.

C) Yazıları, Türkçenin özgün örnekleri arasında yer alır.

D) Gösterişten uzak, yalın bir anlatımı seçmiştir.

E) Kelimelerin ses değerlerine önem vermiştir.

20. Bu parçada kendisinden söz edilen sanatçı için aşağıdakilerden hangisi söylenemez?

A) Şiirdeki bazı yönelimlerini başka türlerde de kullanmıştır.

B) Yazılarındaki üslubu konuşma diline de yansımıştır.

C) Farklı tarzıyla Türk şiirine soluk aldırmıştır.

D) Anlatıcılığı, farklı türlere ait özelliklerle harmanlanmıştır.

E) Denemeler yazmasına rağmen şiirden uzaklaşmamıştır.

21.

$$\left(1-\frac{3^{-2}}{2^{-3}}\right)\cdot\left(1+\frac{4^{-1}}{6^{-2}}\right)$$

işleminin sonucu kaçtır?

A) $\frac{10}{9}$ B) $\frac{7}{9}$ C) $\frac{9}{8}$ D) $\frac{7}{6}$ E) $\frac{4}{3}$

22.

$$\frac{4\cdot10^{-2}+5\cdot10^{-3}}{(0,1)\cdot(0,3)}$$

işleminin sonucu kaçtır?

A) 0,3 B) 1,5 C) 1,8 D) 3 E) 15

ÖSYM

23.

$$\frac{(9!-8!)^3-(7!+6!)^3}{(8!)^3-(6!)^3}$$

işleminin sonucu kaçtır?

A) 2^8 B) 2^9 C) 2^{10} D) 3^6 E) 3^8

24. **a ve b tam sayıları için**

$$a\left(b+\sqrt{b}\right)=24$$

olduğuna göre, a'nın alabileceği değerler toplamı kaçtır?

A) 12 B) 13 C) 15 D) 17 E) 18

25.

$$2^x=6^y$$

$$9^y=8$$

olduğuna göre, $x-y$ farkı kaçtır?

A) $\frac{1}{2}$ B) $\frac{3}{2}$ C) $\frac{1}{3}$ D) $\frac{4}{3}$ E) $\frac{1}{6}$

26.

$$2a=\frac{b+2}{3}$$

$$3a=\frac{c-1}{4}$$

olduğuna göre, $c-2b$ ifadesinin değeri kaçtır?

A) 5 B) 6 C) 7 D) 8 E) 9

ÖSYM

27. **a, b ve c birer gerçel sayı olmak üzere,**

$$a - b = 12$$
$$b + c = -2$$
$$a^2 + ac = 70$$

olduğuna göre, $a + b + c$ toplamı kaçtır?

A) 2 B) 3 C) 4 D) 5 E) 6

28.

$$|2 - |x - 3|| = 4$$

eşitliğini sağlayan x gerçel sayılarının toplamı kaçtır?

A) 6 B) 4 C) -3 D) -8 E) -12

29. **a, b ve c gerçel sayıları için**

$$(a \bullet b) + c = 0$$
$$b \bullet c < 0$$
$$a - c < 0$$

olduğuna göre, aşağıdaki sıralamalardan hangisi doğrudur?

A) $a < b < c$ B) $a < c < b$ C) $b < a < c$

D) $b < c < a$ E) $c < a < b$

30. AB ve CD iki basamaklı, ABCD ise dört basamaklı doğal sayılar olmak üzere,

$$n = AB + CD$$
$$n^2 = ABCD$$

eşitlikleri sağlanıyorsa n'ye bir Kaprekar sayısı denir.

İki basamaklı K5 doğal sayısı bir Kaprekar sayısı olduğuna göre, K rakamının alabileceği değerler toplamı kaçtır?

A) 10 B) 9 C) 8 D) 7 E) 6

ÖSYM

31. $\{a,b,c\}$ kümesi üzerinde f ve g fonksiyonları

$$f = \{(a,b), (b,c), (c,c)\}$$

$$g = \{(a,c), (b,b), (c,a)\}$$

biçiminde tanımlanıyor.

Buna göre, $f \circ g$ bileşke fonksiyonu aşağıdakilerden hangisidir?

A) $\{(a,c), (b,b), (c,b)\}$

B) $\{(a,c), (b,c), (c,b)\}$

C) $\{(a,b), (b,a), (c,a)\}$

D) $\{(a,b), (b,c), (c,c)\}$

E) $\{(a,a), (b,a), (c,a)\}$

32. R gerçel sayılar kümesini göstermek üzere, $R \times R$ kartezyen çarpım kümesi üzerinde bir Δ işlemi

$$(a, b)\Delta(c, d) = (a - c, b + d - 1)$$

biçiminde tanımlanıyor.

Buna göre,

$$(x, y)\Delta(2, 1) = (1, 0)\Delta(y, x)$$

eşitliğini sağlayan (x, y) sıralı ikilisi için $x + y$ toplamı kaçtır?

A) -4 B) -2 C) 1 D) 3 E) 5

33. 40 kişilik bir sınıftaki öğrencilerin % 60'ının isminde A harfi, % 50'sinin isminde ise E harfi bulunmaktadır.

Bu sınıfta; isminde hem A hem de E harfi bulunan 14 öğrenci olduğuna göre, isminde A ve E harflerinin hiçbiri <u>bulunmayan</u> kaç öğrenci vardır?

A) 7 B) 8 C) 9 D) 10 E) 11

ÖSYM

34. Bir torbada bulunan 10 bilyenin 4'ü kırmızı, geri kalanı ise mavidir. Torbadaki bilyelerin 5'i benekli olup benekli bilyelerden 1'i kırmızıdır.

Bu torbadan rastgele alınan bir bilyenin mavi olduğu bilindiğine göre, bu mavi bilyenin benekli olma olasılığı kaçtır?

A) $\frac{3}{4}$ B) $\frac{4}{5}$ C) $\frac{5}{6}$ D) $\frac{1}{3}$ E) $\frac{2}{3}$

35. Bir anne ile kızının bugünkü yaşları toplamı, yaşları farkının 4 katıdır.

12 yıl önce anne ile kızının yaşları toplamı, yaşları farkının 3 katı olduğuna göre, annenin bugünkü yaşı kaçtır?

A) 58 B) 59 C) 60 D) 61 E) 62

36. Bir dolapta Alper ve Mehmet'e ait kırmızı ve siyah renkte toplam 67 dosya bulunmaktadır. Alper'in kırmızı dosyalarının siyah dosyalarına oranı $\frac{5}{2}$, Mehmet'in kırmızı dosyalarının siyah dosyalarına oranı ise $\frac{6}{7}$'dir.

Buna göre, dolapta bu kişilere ait toplam kaç siyah dosya vardır?

A) 21 B) 23 C) 25 D) 27 E) 29

37. Dolap üretimi yapılan bir marangoz atölyesinde; 1 usta ve 1 çırak birlikte çalışırsa 6 günde 1 dolap, 2 usta ve 3 çırak birlikte çalışırsa 5 günde 2 dolap üretiyor.

Buna göre, 1 usta tek başına 1 dolabı kaç günde üretir?

A) 7 B) 8 C) 9 D) 10 E) 12

ÖSYM

38.

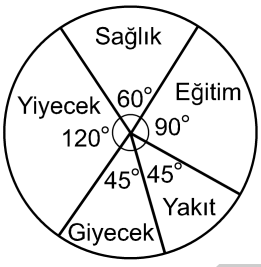

- 40. soruları aşağıdaki bilgilere göre birbirinden bağımsız olarak cevaplayınız.

Aşağıdaki tabloda, bir şirketin 5 yıl boyunca elde ettiği yıllık kâr miktarları gösterilmiştir.

Yıl	Kâr (bin TL)
2008	440
2009	350
2010	480
2011	420
2012	300

Bu şirket, her yılın sonunda kârının belli bir oranını çalışanlarının sağlık, eğitim, yakıt, giyecek ve yiyecek ihtiyaçlarını karşılamak üzere aşağıdaki daire grafikte gösterilen biçimde çalışanlarına dağıtmaktadır.

Şirketin kârı 400 bin TL'nin altında ise kârının % 4'ünü, 400 bin TL ve üzerinde ise % 5'ini dağıtmaktadır.

38. Bu şirket, 2010 yılında çalışanlarına kaç bin TL yiyecek yardımı yapmıştır?

A) 6 B) 7 C) 8 D) 9 E) 10

39. Bu şirket, 2012 yılında çalışanlarına kaç bin TL giyecek yardımı yapmıştır?

A) 1 B) 1,5 C) 2 D) 2,5 E) 3

40. Bu şirket, 2008 ve 2009 yıllarında çalışanlarına toplam kaç bin TL sağlık yardımı yapmıştır?

A) 2 B) 3 C) 4 D) 5 E) 6

ÖSYM

41.

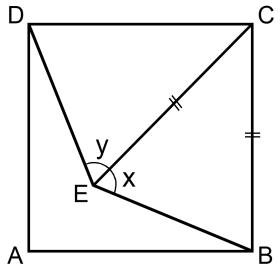

ABCD bir kare

$|CB| = |CE|$

$m(\widehat{BEC}) = x$

$m(\widehat{CED}) = y$

Yukarıdaki verilere göre, $x + y$ toplamı kaç derecedir?

A) 135 B) 140 C) 145 D) 150 E) 160

42.

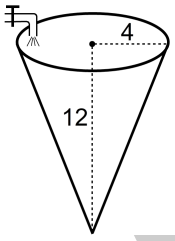

Taban yarıçapı 4 metre ve yüksekliği 12 metre olan dik dairesel koni biçiminde boş bir depo, şekildeki gibi su ile dolduruluyor.

Bu depoda 8π m^3 su bulunduğu anda suyun yüksekliği kaç metre olur?

A) 3 B) 4 C) 6 D) 8 E) 9

ÖSYM

43.

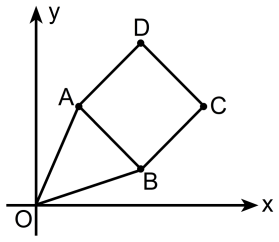

ABCD bir kare

OAB bir üçgen

A = (1, 5)

B = (5, 1)

Yukarıdaki verilere göre, $\frac{A(OAB)}{A(ABCD)}$ alanlar oranı kaçtır?

A) $\frac{3}{4}$ B) $\frac{5}{8}$ C) $\frac{3}{8}$ D) $\frac{9}{16}$ E) $\frac{5}{16}$

44. *Yeraltı* filmi ile 45. SİYAD Ödüllerinde En İyi Yönetim Ödülü'nü kazanan yönetmen aşağıdakilerden hangisidir?

A) Zeki Demirkubuz

B) Emin Alper

C) Yeşim Ustaoğlu

D) Rezan Yeşilbaş

E) Nuri Bilge Ceylan

45. Dallas Sanat Müzesi yetkilileri ile Aralık 2012'de imzalanan mutabakat zaptı ile iadesi sağlanan ve Türkiye'ye getirilen tarihî eser aşağıdakilerden hangisidir?

A) Boğazköy Sfenksi

B) Kanatlı At

C) Efes Kökenli Stel

D) Yorgun Herakles Heykeli

E) Orpheus Mozaiği

46. Şubat 2013'te 85.si düzenlenen Oscar Ödülleri töreninde *Lincoln* filmindeki performansıyla En İyi Erkek Oyuncu Ödülü'nü alan aktör aşağıdakilerden hangisidir?

A) Hugh Jackman

B) Denzel Washington

C) Daniel Day-Lewis

D) Bradley Cooper

E) Joaquin Phoenix

47. *Kaynanalar* dizisindeki "Nuriye Kantar" rolüyle belleklerde yer eden, Aralık 2012'de hayatını kaybeden oyuncu aşağıdakilerden hangisidir?

A) Arzu Akmansoy

B) Leman Çıdamlı

C) Perran Kutman

D) Meral Okay

E) Sevda Aydan

ÖSYM

48. Paris Orsay Müzesi'nden ilk defa Fransa dışına çıkarılarak Venedik'te Nisan-Ağustos 2013 süresince sergilenecek olan *Olympia* adlı tablo aşağıdaki ressamların hangisine aittir?

A) Leonardo Da Vinci

B) Pablo Picasso

C) Vincent van Gogh

D) Edouard Manet

E) Salvador Dali

49. 2012 yılında yapılan bir açık artırmada *Vazo Yerleştiren Kız* adlı tablosu Türkiye'de satılan en değerli ikinci sanat eseri olan, 1842 - 1910 yılları arasında yaşamış, *Kaplumbağa Terbiyecisi, Mimozalı Kadın* gibi eserleriyle tanınan ressam aşağıdakilerden hangisidir?

A) Osman Hamdi Bey

B) Şeker Ahmet Paşa

C) Hoca Ali Rıza

D) Süleyman Seyyit Bey

E) Hüseyin Zekâi Paşa

50. Ahmet Hamdi Tanpınar, *Huzur* romanında ---- adlı kahramanın; doğa, kadın ve sanatı bir terkip hâlinde görme çabasını, içinde bulunduğu huzursuzluktan dolayı çıktığı yolculuğu, bir "iç nizam"a erdirme uğraşını konu edinir. Tanpınar'ın bu romanıyla ---- Swann adlı roman kişisinin geçmişe yolculuğunu anlattığı *Kayıp Zamanın İzinde* adlı romanı arasında paralellikler görmek mümkündür.

Bu parçada boş bırakılan yerlere aşağıdakilerden hangisinde verilenler sırasıyla getirilmelidir?

A) Suat – Flaubert'in

B) Mümtaz – Proust'un

C) İhsan – Joyce'un

D) Behçet Bey – Robbe-Grillet'nin

E) Hayri İrdal – Calvino'nun

51. Dış dünyayı; tabiat ve objelerin gerçek çizgileriyle değil, üzerimde bıraktığı etkiler çerçevesinde yansıtmayı istiyorum. Benim için önemli olan, dış dünyanın nesnel bir şekilde yansıtılmasından önce, benim üzerimde bıraktığı etkidir.

Düşüncelerini böyle belirten bir sanatçının, aşağıdaki akımlardan hangisini benimsediği söylenebilir?

A) Simgecilik

B) İzlenimcilik

C) Dışavurumculuk

D) Kübizm

E) Gerçeküstücülük

52. Aşağıdakilerin hangisinde bir bilgi yanlışı vardır?

A) Divan edebiyatı geleneğini iyi bilen Attila İlhan, gelenekle yeniyi birleştirerek kendi özgün üslubunu oluşturmuştur.

B) Asıl adı Cevat Şakir Kabaağaçlı olan yazar, daha sonra denize ve sürgün yaşadığı Bodrum'a tutkunluğu dolayısıyla Halikarnas Balıkçısı ismini almıştır.

C) Sanat hayatına şiirle başlamış olan Ferit Edgü; daha çok çeviri, deneme ve öyküleriyle ünlenmiş, asıl gücünü ise *Kimse* ve *O* adlı romanlarında ortaya koymuştur.

D) Millî ve memleketçi edebiyat anlayışına sahip olan Mehmet Emin Yurdakul, şiirlerini *Çoban Çeşmesi*, *Akıncı Türküleri* gibi kitaplarda toplamıştır.

E) Düşünce ağırlığı taşıyan roman ve öyküleriyle dikkat çeken Adalet Ağaoğlu; oyun, deneme, eleştiri türlerinde eserler vermiştir.

ÖSYM

53. Aşağıda verilen yazar ve eser eşleştirmelerinden hangisi yanlıştır?

A) Tarık Buğra – *Devlet Ana*

B) Selim İleri – *Her Gece Bodrum*

C) Pınar Kür – *Yarın… Yarın…*

D) Sevgi Soysal – *Yenişehir'de Bir Öğle Vakti*

E) Orhan Pamuk – *Benim Adım Kırmızı*

54. Aşağıda verilen şair ve eser eşleştirmelerinden hangisi yanlıştır?

A) Melih Cevdet Anday – *Rahatı Kaçan Ağaç*

B) Oktay Rıfat Horozcu – *Perçemli Sokak*

C) Cemal Süreya – *Şahdamar*

D) Edip Cansever – *Yerçekimli Karanfil*

E) Ece Ayhan – *Bakışsız Bir Kedi Kara*

55. TÜİK verilerine göre, Türkiye'de 2012 yılında işsizlik oranı yüzde kaç olmuştur?

A) 5,1 B) 7,3 C) 9,2 D) 11,4 E) 13,5

56. Çin'deki Jiuquan Fırlatma Üssü'nden Aralık 2012'de uzaya fırlatılan yerli keşif uydusu aşağıdakilerden hangisidir?

A) Anatolia-1 B) Türksat-2

C) Bilsat D) Göktürk-2

E) Hale

57. "Çankaya Sofrası" geleneği kapsamında Nisan 2013'te Çankaya Köşkü'nde düzenlenen toplantıda aşağıdaki konulardan hangisi ele alınmıştır?

A) Sosyal Medya ve Toplum

B) Türkiye'nin Sanat Hayatı

C) Yükseköğretim Sistemi

D) Türk Sinemasının Sorunları

E) Türkiye'nin Bilimsel Geleceği

58. AB müktesebatına uyum yükümlülükleri çerçevesinde Türk vatandaşlarına 1 Nisan 2013 tarihi itibarıyla vize uygulaması başlatan ülke aşağıdakilerden hangisidir?

A) Hırvatistan B) İsveç

C) Litvanya D) Macaristan

E) Rusya

59. Nobel Barış Ödülü'nü 2012 yılında aşağıdakilerden hangisi almıştır?

A) Şangay İşbirliği Örgütü

B) Avrupa Birliği

C) Güney Doğu Asya Ülkeleri Birliği

D) İktisadi İşbirliği ve Kalkınma Örgütü

E) İslam İşbirliği Örgütü

60. Mart 2013'te Japonya, iki yıl önce yaşanan tsunami sonrası çekilen sularla birlikte denize giden çöplerin kıyısına vurduğu hangi ülkeye parasal yardımda bulunmuştur?

A) İngiltere B) Endonezya

C) Kanada D) Meksika

E) Güney Kore

GENEL YETENEK VE GENEL KÜLTÜR TESTİ BİTTİ.
ALAN BİLGİSİ TESTİNE GEÇİNİZ.

ÖSYM

ALAN BİLGİSİ TESTİ

1. **Bu testte 75 soru vardır.**
2. **Cevaplarınızı, cevap kâğıdının Alan Bilgisi Testi için ayrılan kısmına işaretleyiniz.**

1. 1982 Anayasası'na göre aşağıdakilerden hangisi, tüzükler için yanlış bir ifadedir?

A) Sadece Bakanlar Kurulu tarafından çıkarılabilir.

B) Kanunlara aykırı olamaz.

C) Resmî Gazete'de yayımlanmaları zorunludur.

D) Gerektiğinde Danıştaydan görüş alınarak çıkarılır.

E) Cumhurbaşkanı'nca imzalanmaları zorunludur.

2. "Toplumu ve devlet faaliyetlerini ilgilendiren belli bir konunun, Türkiye Büyük Millet Meclisi Genel Kurulunda görüşülmesi" **Türkiye Büyük Millet Meclisinin bilgi edinme ve denetim yollarından hangisidir?**

A) Soru

B) Genel görüşme

C) Meclis araştırması

D) Meclis soruşturması

E) Gensoru

3. 1982 Anayasası'na göre aşağıdakilerden hangisi, Cumhurbaşkanı seçilebilme şartları arasında yer almaz?

A) Türk vatandaşı olmak

B) Kırk yaşını doldurmuş olmak

C) Yükseköğrenim yapmış olmak

D) Milletvekili seçilme yeterliğine sahip olmak

E) En az 10 yıl kamu hizmeti bulunmak

4. 1982 Anayasası'nın 56. maddesinde çevre hakkı ile ilgili olarak, "… sağlıklı ve dengeli bir çevrede yaşama hakkına sahiptir." şeklinde bir düzenleme yer almaktadır.

Yukarıdaki ifadede boş bırakılan ve çevre hakkının sahibi olan özne aşağıdakilerden hangisidir?

A) Vatandaşlar

B) Herkes

C) Toplumu oluşturan bireyler

D) Kişiler

E) Her canlı

5. Aşağıdakilerden hangisi, 1982 Anayasası'nın "Yürütme" başlığı altında doğrudan düzenleme konusu yapılan kurumlar arasında yer almaz?

A) Atatürk Kültür, Dil ve Tarih Yüksek Kurumu

B) Diyanet İşleri Başkanlığı

C) Kamu Kurumu Niteliğindeki Meslek Kuruluşları

D) Radyo ve Televizyon Üst Kurulu

E) Türkiye Bilimsel ve Teknolojik Araştırmalar Kurumu

6. Devlet Denetleme Kurulu aşağıdakilerden hangisine bağlı olarak kurulmuştur?

A) Başbakanlık

B) Türkiye Büyük Millet Meclisi

C) Cumhurbaşkanlığı

D) Sayıştay

E) İçişleri Bakanlığı

ÖSYM

7.

I. Tüzel kişiliğe sahip olmayan bağlı kuruluş

II. Ana hizmet birimi

III. Tüzel kişiliğe sahip bağlı kuruluş

Yukarıda yer verilen örgütlerin bakanlık ile olan hukuki ve idari yakınlık düzeyi aşağıdakilerin hangisinde en yakından en uzağa olacak şekilde verilmiştir?

A) I-II-III
B) II-I-III
C) II-III-I
D) III-I-II
E) III-II-I

8. Aşağıdakilerden hangisi, bir yerel yönetimin yürütme organı <u>değildir</u>?

A) Büyükşehir belediye başkanı
B) Vali
C) Belediye başkanı
D) Köy muhtarı
E) Mahalle muhtarı

9. 5442 sayılı İl İdaresi Kanunu'na göre, illerin kurulması yöntemi aşağıdakilerin hangisinde doğru olarak verilmiştir?

A) Bakanlar Kurulu kararıyla
B) İçişleri Bakanı'nın önerisi, Başbakan'ın kabulü ve Cumhurbaşkanı'nın onayıyla
C) Danıştayın görüşü alınarak Bakanlar Kurulu kararıyla
D) Kanunla
E) Danıştayın olumlu görüşü, Bakanlar Kurulu kararı ve Cumhurbaşkanı'nın onayıyla

10. Türkiye'nin yönetim yapısı içinde yer alan "ilçe" ile ilgili aşağıdaki ifadelerden hangisi <u>yanlıştır</u>?

A) İlçelerin kurulması, kaldırılması kanunla olur.
B) İlçe sınırlarının değiştirilmesi Bakanlar Kurulu kararıyla olur.
C) İlçe idaresinde; kaymakam, ilçe idare şube başkanları ve ilçe idare kurulu yer alır.
D) İl merkezi ilçesi, merkez ilçe olarak adlandırılır.
E) İlçelerde, il özel idaresi işlerini yürütmek amacıyla kaymakama bağlı ilçe özel idare teşkilatı oluşturulabilir.

11. 5018 sayılı Kamu Mali Yönetimi ve Kontrol Kanunu'nda yer verilen bütçe türlerine göre, aşağıdaki eşleştirmelerden hangisi <u>yanlıştır</u>?

A) Özel bütçe – Emniyet Genel Müdürlüğü
B) Genel bütçe – Yargıtay
C) Özel bütçe –Yükseköğretim Kurulu
D) Genel bütçe – Hazine Müsteşarlığı
E) Özel bütçe – Türkiye Adalet Akademisi

12. Aşağıdaki idare organlarından hangisi, seçimle <u>doğrudan</u> gelen üyelerden <u>oluşmamaktadır</u>?

A) Belediye meclisi
B) İl genel meclisi
C) İl idare kurulu
D) Büyükşehir belediye meclisi
E) Baro yönetim kurulu

ÖSYM

13.

I. Kariyer

II. Sendika

III. Liyakat

IV. Sınıflandırma

Yukarıdakilerden hangileri, 657 sayılı Devlet Memurları Kanunu'nun kabul ettiği temel ilkelerden <u>değildir</u>?

A) Yalnız II B) Yalnız IV C) I ve IV

D) II ve IV E) III ve IV

14.

I. Emeklilik

II. Sınavlar

III. Atanma

IV. Disiplin

V. Kademe ilerlemesi ve derece yükselmesi

657 sayılı Devlet Memurları Kanunu'nun yukarıdaki hükümlerinden hangileri, istisnai memurluklara atananlara <u>uygulanmaz</u>?

A) Yalnız I B) I ve III

C) II ve IV D) I, III ve V

E) II, III ve V

15. Aşağıdakilerden hangisi, kamu hizmetinin özel kişilere sözleşmeyle gördürülmesi yöntemlerinden biri <u>değildir</u>?

A) Müşterek emanet yöntemi

B) İltizam yöntemi

C) Ruhsat yöntemi

D) İmtiyaz yöntemi

E) Yap-işlet-devret yöntemi

16. Atama usulü itibarıyla diğerlerinden farklı olan kamu görevlisi aşağıdakilerden hangisidir?

A) Bakan yardımcıları

B) Bakanlık müşavirleri

C) Müsteşar yardımcıları

D) TÜBİTAK üyeleri

E) Diyanet İşleri Başkanı

17. Aşağıdakilerden hangisi, düzenleyici ve denetleyici kurumların özelliklerinden biri <u>değildir</u>?

A) Merkezî yönetim içinde yer almaları

B) Sayıştay denetimine tabi olmaları

C) Bütçelerinin merkezî yönetim bütçesi kapsamında hazırlanması

D) Kararlarını kurul biçiminde almaları

E) İdari ve mali özerkliğe sahip olmaları

18. Aşağıdakilerden hangisi, Türkiye'de planlı dönemde uygulanan bölgesel kalkınma projelerinden biri <u>değildir</u>?

A) Güneydoğu Anadolu Projesi

B) Doğu Karadeniz Bölgesi Gelişme Planı

C) Doğu Anadolu Projesi Ana Planı

D) Köylerin Altyapılarını Destekleme Projesi

E) Yeşilırmak Havzası Gelişim Projesi

ÖSYM

19. Aşağıdakilerden hangisi, Sayıştay denetiminin özelliklerinden biri <u>değildir</u>?

A) Düzenlilik denetimini kapsaması

B) Yerindelik denetimi yapılamaması

C) Performans denetimini kapsamaması

D) Genel kabul görmüş uluslararası denetim standartlarına uygun olarak yürütülmesi

E) Denetim sonucu hazırlanan raporların Türkiye Büyük Millet Meclisine sunulması

20. 1868 yılında Fransız modeli temel alınarak, "hükûmet ile eşhas arasında ortaya çıkacak uyuşmazlıklara bakmak**" üzere kurulan "**Şûrâ-yı Devlet**" günümüzdeki hangi kuruma karşılık gelmektedir?**

A) Cumhurbaşkanlığı Genel Sekreterliği

B) Danıştay

C) Devlet Denetleme Kurulu

D) Ekonomik ve Sosyal Konsey

E) Sayıştay

21. Aşağıdakilerden hangisi, 5393 sayılı Belediye Kanunu'na göre, belediye encümeninin görev ve yetkileri arasında yer alır?

A) Belediye tarafından yapılacak ihalelerin usul ve esaslarını belirlemek

B) Belediye meclisi toplantılarının işleyişini denetlemek

C) Belediye başkanının çalışma esaslarını belirlemek

D) Belediye bütçesinin usulüne göre kullanılıp kullanılmadığını denetlemek

E) Stratejik plan ve yıllık çalışma programı ile bütçe ve kesin hesabı inceleyip belediye meclisine görüş bildirmek

22. Büyükşehir belediyeleriyle ilgili aşağıdaki ifadelerden hangisi <u>yanlıştır</u>?

A) Büyükşehir belediyesi olan illerde il özel idaresi bulunmamaktadır.

B) Büyükşehir belediye sınırları içinde bucak bulunmamaktadır.

C) Büyükşehir belediye sınırları içinde ilçe belediyesi ve ilk kademe belediyesi dışında belediye bulunmamaktadır.

D) Büyükşehir belediye sınırları içinde köy bulunmamaktadır.

E) Büyükşehir belediyesi sınırları o ilin mülki sınırlarıdır.

ÖSYM

23.

I. Türkiye Şoförler ve Otomobilciler Federasyonunun görevlendireceği ilgili oda temsilcisi Ulaşım Koordinasyon Merkezi üyesidir.

II. İlçe belediye başkanları kendi belediyesini ilgilendiren konularda Ulaşım Koordinasyon Merkezine üye olarak katılır.

III. Genel Sekreter, Ulaşım Koordinasyon Merkezinin daimi üyesidir.

IV. Ulaşım Koordinasyon Merkezi büyükşehir belediye sınırları içinde il trafik komisyonu yetkilerini kullanır.

Büyükşehir belediyelerinde bulunan Ulaşım Koordinasyon Merkeziyle ilgili yukarıdaki ifadelerden hangileri yanlıştır?

A) Yalnız III
B) Yalnız IV
C) I ve IV
D) II, III ve IV
E) I, II, III ve IV

24. 5779 sayılı İl Özel İdarelerine ve Belediyelere Genel Bütçe Vergi Gelirlerinden Pay Verilmesi Hakkında Kanun'a göre aşağıdakilerden hangisi, il özel idarelerine ayrılan payların tahsisinde esas alınan ölçütlerden biri değildir?

A) İllerin nüfusu
B) İllerin yüz ölçümü
C) İllerin sahip olduğu köy sayısı
D) İllerin kentsel alan nüfusu
E) İllerin gelişmişlik endeksi

25. İmece ile ilgili aşağıdaki ifadelerden hangisi yanlıştır?

A) İmece, bedenî bir çalışma mükellefiyetidir ancak günlük cari işçi ücreti dikkate alınarak köy bütçesine gelir kaydedilir.
B) İmeceyle yapılacak işlerin, köylünün çift ve çubuğuyla uğraşmadıkları boş zamanlara rastlaması gerekir.
C) İmece mükellefiyetini yerine getirmeyenler, ihtiyar meclisi kararıyla para cezasına çarptırılırlar.
D) İhtiyar meclisi çocuk, hasta ve yaşlıları imece dışında tutabilir.
E) İmece, köyün isteğe bağlı işlerinin ortaklaşa yapılması için kararlaştırılır.

26. Bir toplumu oluşturan temel aktörlerle ilgili olarak diğerlerinden farklı olan öge aşağıdakilerden hangisidir?

A) Gönüllü kuruluşlar
B) Özel sektör
C) Sivil toplum kuruluşları
D) Üçüncü sektör
E) Yönetim/Devlet dışı kurumlar

ÖSYM

27. Türkiye'nin modernleşme tarihine ilişkin aşağıdaki ifadelerden hangisi yanlıştır?

A) Türkiye'nin modernleşme tarihi Cumhuriyetten yaklaşık iki yüz yıl önce başlar.

B) Türkiye'nin modernleşme tarihinde en büyük değişim, Atatürk'ün "Tek Adam" olarak en etkin pozisyonda bulunduğu 1923 - 1938 tarihleri arasında yaşanmıştır.

C) Türkiye'nin modernleşme tarihinde en önemli meselelerden biri de Batı medeniyetinin bir parçası hâline gelmektir.

D) Türk modernleşme tarihinde Batılılaşmanın gerçekleşebilmesi için bir çok yeni kurum oluşturulmuştur.

E) Türk modernleşme tarihinde Batılılaşmanın gerçekleşmesinde halkın zihniyet dünyasının değiştirilmesi hedeflenmemiştir.

28.

I. 19. yüzyıl Osmanlı ekonomisinin büyük bir bölümü kapitalist dünyanın bir parçası olmaktan çıkmıştır.

II. 19. yüzyılda Avrupa'nın büyük güçleri Osmanlı üzerinde artan bir siyasi nüfuza sahip olmuşlardır.

III. 19. yüzyılda milliyetçilik, liberalizm, laiklik ve pozitivizm gibi Avrupalı ideolojiler Osmanlı aydınlarını etkilemiştir.

Modern Türkiye'nin doğuşunun ilk evresi olan 19. yüzyılda Osmanlı İmparatorluğu ile Avrupa etkileşimine dair yukarıdaki ifadelerden hangileri yanlıştır?

A) Yalnız I
B) Yalnız II
C) Yalnız III
D) II ve III
E) I, II ve III

29. Türk devrimine teorik bir çerçeve oluşturmaya çalışan ve bu bağlamda planlı-devlet merkezli bir kalkınmayı öngören akım aşağıdakilerden hangisidir?

A) Türkçülük
B) Batıcılık
C) Yön hareketi
D) Kadro hareketi
E) Pozitivizm

30. "Güçlü bir kültüre sahip Türk ulusu, kendi kültürüne ve İslamiyet'e sahip çıkarak, Avrupai tarzda modernleşmeyi yakalayabilir." **düşüncesini aşağıdakilerden hangisi temsil etmektedir?**

A) Ziya Gökalp
B) Yusuf Akçura
C) Prens Sabahattin
D) Abdullah Cevdet
E) İsmail Gaspıralı

31. Türkiye'de çok partili sistemin gelişmesinin gerisindeki sebepleri, toprak reformuna karşı olan büyük toprak sahiplerinin parti içinde bir bölünmeye sebep olmalarıyla sonuçlanan Çiftçiyi Topraklandırma Kanunu'nda aramak lazımdır. Mademki toprak sahipleri, Halk Partisi'ne bağlılıklarına rağmen kendi çıkarlarını bu kadar şiddetle savunuyorlardı, diğer sosyal gruplar da başka siyasi partiler kanalıyla kendi çıkarlarını savunmak konusunda serbest bırakılmalıydılar.

Yukarıdaki paragrafta, Türkiye'de çok partili sistemin gelişmesinde aşağıdakilerden hangisinin etkisi üzerinde durulmaktadır?

A) Lobicilik
B) Sosyal sınıf
C) Mülkiyet sahipliği
D) Kooperatifler
E) Tabaka bilinci

ÖSYM

32. Türk siyasal hayatında siyasi iktidarın silah zoruyla görevden alındığı ilk olay, bir anlamda ilk askerî darbe aşağıdakilerden hangisidir?

A) Bab-ı Âli Baskını
B) 31 Mart Vakası
C) II. Meşrutiyet
D) I. Meşrutiyet
E) Patrona Halil İsyanı

33. Aşağıdakilerden hangisi, Türkiye'de metropol kentlere göçün çekici nedenlerinden biri olarak gösterilemez?

A) Kıra göre daha fazla iş imkânı
B) Kıra göre daha yüksek ücret
C) Sağlık ve eğitim için daha iyi imkânlar
D) Kentsel ulaşımın çekiciliği
E) Kent hayatına imrendiren kültürel değerler

34. Tüm örgütlerde, sınırlı sayıdaki lider kadronun, karar alma sürecinin tamamında etkin olduğunu vurgulayan ve Türkiye'deki siyasal partilerde de mükemmel bir biçimde işlediği iddia edilen düşünce aşağıdakilerden hangisiyle ifade edilir?

A) Hegemonya
B) Göreli Özerklik
C) Popülizm
D) Liderlik Kültü
E) Oligarşinin Tunç Kanunu

35. "Medeniyetler Çatışması" teziyle önemli tartışmalara yol açan Samuel P. Huntington'ın farklı medeniyetlere mensup ülkelere ilişkin değerlendirmeleri bulunmaktadır.

I. Türkiye'nin seçkinlerinin Batılılaşma arzularına rağmen Batılı elitler, Türkiye'yi kabule yanaşmamaktadırlar.
II. Türkiye, Avrupa Birliğinin üyesi olamayacaktır.
III. Türkiye'nin, yeniden canlanan Türk medeniyetinin lideri olma şansı yoktur.
IV. Türkiye, tarihî olarak en derin bölünük ülkedir.

Yukarıdakilerden hangileri, S.P. Huntington'ın Türkiye'ye ilişkin değerlendirmeleri arasında yer almaz?

A) Yalnız I
B) Yalnız II
C) Yalnız III
D) Yalnız IV
E) I ve IV

36.

I. Dış ticaret ve kambiyo denetimleri
II. Beş yıllık kalkınma planları
III. Devletçilik politikaları

Yukarıdakilerden hangileri, 1930 - 1939 döneminde Türkiye'de uygulanan iktisat politikaları içinde yer alır?

A) Yalnız I
B) I ve II
C) I ve III
D) II ve III
E) I, II ve III

37. Aşağıdaki tarihlerin hangisinde Türkiye Cumhuriyeti Hükûmeti, gümrük tarifelerini ilk kez artırabilmiştir?

A) 1923
B) 1929
C) 1945
D) 1960
E) 1980

ÖSYM

38. Aşağıdakilerden hangisi, 5 Nisan 1994 Kararları'nın yapısal düzenlemeleri arasında yer almaz?

A) KİT'lerin özelleştirilmesiyle ilgili yasal düzenlemelerin gerçekleştirilmesi

B) Sosyal güvenlik sisteminin bütçe üzerindeki yükünün azaltılması

C) Özel emeklilik sigortasının teşvik edilmesi

D) Bankacılık Düzenleme ve Denetleme Kurumunun kurulması

E) Tarım sektörüne yönelik desteklerin kapsamının daraltılması

39. Aşağıdakilerden hangisi, 24 Ocak 1980 programının amaçları arasında yer almaz?

A) Kâr oranlarını artırarak yatırımları uyarmak

B) İhracatı yapılan malların rekabet gücünü artırmak

C) İş gücü fiyatını düşük tutmak

D) Yabancı sermayeyi özendirmek

E) İç talebi canlandırmak

40.

I. Faiz dışı fazla hedefi

II. Döviz kuru hedefi

III. Cari açık hedefi

2000 yılı istikrar programı çerçevesinde, 2000 yılı sonunda yukarıdaki hedeflerden hangilerine ulaşılamamıştır?

A) Yalnız I B) Yalnız II C) Yalnız III

D) I ve III E) II ve III

41. 2010 - 2011 yıllarında Türkiye'de, kamu tüketimi, özel tüketim, kamu yatırımı ve özel yatırım meblağlarının büyükten küçüğe sıralaması aşağıdakilerden hangisinde doğru olarak verilmiştir?

A) Özel tüketim, özel yatırım, kamu tüketimi, kamu yatırımı

B) Kamu tüketimi, özel tüketim, kamu yatırımı, özel yatırım

C) Özel tüketim, özel yatırım, kamu yatırımı, kamu tüketimi

D) Kamu tüketimi, özel tüketim, özel yatırım, kamu yatırımı

E) Özel tüketim, kamu yatırımı, kamu tüketimi, özel yatırım

42. Türkiye'de 2000 - 2001 krizi sonrasında açıklanan 2002 para programı için aşağıdakilerden hangisi yanlıştır?

A) Temel amaçlarından biri fiyat istikrarını sağlamaktır.

B) Örtük enflasyon hedeflemesine yer verilmiştir.

C) Dış finansmanın TL'ye çevrilmesiyle ortaya çıkacak ek likiditenin sterilize edileceğine yer verilmiştir.

D) Kura sık müdahale edilerek istikrarının sağlanacağına yer verilmiştir.

E) Para tabanı, parasal hedeflemenin temel büyüklüğü olarak benimsenmiştir.

43. TÜİK verilerine göre, Türkiye'de 2007 - 2011 dönemi için işsizlik oranının en yüksek olduğu yıl aşağıdakilerden hangisidir?

A) 2007 B) 2008 C) 2009 D) 2010 E) 2011

ÖSYM

44. TCMB'nin birincil piyasadan devlet iç borçlanma senedi (DİBS) satın almasını yasaklayan kanuni düzenlemenin yürürlüğe giriş tarihi aşağıdakilerden hangisidir?

A) 2001 B) 2002 C) 2006 D) 2008 E) 2010

45. Türkiye'de 2009 yılında, aşağıdaki sektörlerin hangisinde 2008 yılına kıyasla üretimde bir azalma <u>yaşanmamıştır</u>?

A) Tarım
B) Madencilik
C) İmalat sanayisi
D) İnşaat
E) Ticaret

46. Türkiye'nin, 2009 - 2011 döneminde en fazla ithalat yaptığı ülke aşağıdakilerden hangisidir?

A) Almanya
B) Çin
C) İngiltere
D) Rusya
E) ABD

47. Aşağıdakilerden hangisi, Türkiye'nin 2009'daki ekonomik daralmadan 2010'da çıkmasına katkı yapan unsurlardan biri <u>değildir</u>?

A) ABD'nin kamu harcamalarını artırarak dünyada dolar likiditesini artırması
B) Türkiye'nin, ihracatını krizden etkilenmeyen ülkelere yönlendirmesi
C) Türkiye'de devletin kamu altyapı harcamalarını artırması
D) Rezerv para sahibi ülkelerde düşük faiz politikası uygulanması
E) TCMB'nin politika faizini yükseltmesi

48. Türkiye'de 2000 - 2010 döneminde kamu kesimi gelirlerini oluşturan en büyük kalem aşağıdakilerden hangisidir?

A) Vasıtasız vergiler
B) Vasıtalı vergiler
C) Özelleştirme gelirleri
D) Servet vergileri
E) Sosyal fonlar

49. TÜİK'in tanımlamasına göre aşağıdakilerden hangisi, hane halkının <u>zorunlu</u> özelliklerinden biri <u>değildir</u>?

A) Bireyler, kazançlarını ayrı tutmazlar.
B) Bireyler, aynı konutta veya aynı konutun bir bölümünde yaşarlar.
C) Bireyler, hane halkının hizmet ve yönetimine iştirak ederler.
D) Bireyler, masraflarını ayrı tutmazlar.
E) Bireyler arasında evlilik veya akrabalık bağı vardır.

50. 2011 yılında tüketici fiyatlarında hedeflenen ve gerçekleşen enflasyon, sırasıyla aşağıdakilerden hangisinde verilmiştir?

A) % 5,5 ve % 7,5
B) % 5,5 ve % 10,5
C) % 7,5 ve % 7,5
D) % 7,5 ve % 10,5
E) % 10,5 ve % 12,5

ÖSYM

51. Aşağıdakilerden hangisi, devletlerin uluslararası sorumluluğunun unsurları arasında yer almaz?

A) Devletin iç hukukunda ilgili düzenlemenin olmaması

B) Sorumluluğu ortadan kaldırıcı bir nedenin olmaması

C) Zararın ortaya çıkması

D) Uluslararası hukuka aykırı bir fiil

E) Devlete bağlanabilme

52. Aşağıdakilerden hangisi, Birleşmiş Milletler Güvenlik Konseyi tarafından kurulan uluslararası ceza mahkemelerinden biridir?

A) Nürenberg Mahkemesi

B) Lübnan Mahkemesi

C) Ruanda Mahkemesi

D) Kamboçya Mahkemesi

E) Sierra Leone Mahkemesi

53. 1982 Anayasası'nın uluslararası antlaşmalara taraf olma konusundaki düzenlemesi hakkında aşağıdakilerden hangisi söylenemez?

A) İlke olarak, Türkiye Büyük Millet Meclisinin onaylamayı uygun bulma yasası çıkarması gerekir.

B) Taraf olunan bütün antlaşmalar Resmî Gazete'de yayımlanmak zorundadır.

C) Temel hak ve özgürlüklere ilişkin antlaşmalar ile kanunların aynı konuda farklı hükümler içermesi hâlinde antlaşmalar esas alınır.

D) Usulüne göre yürürlüğe konulmuş antlaşmalar aleyhine Anayasa Mahkemesinde iptal davası açılamaz.

E) Usulüne göre yürürlüğe konulmuş antlaşmalar kanun hükmündedir.

54. Birleşmiş Milletler Barış Güçleri hakkında aşağıdakilerden hangisi söylenemez?

A) Ülke devletinin rızası esastır.

B) Meşru müdafaa dışında kuvvet kullanamazlar.

C) Bütçeleri, genellikle gönüllü devletlerce karşılanır.

D) Birleşmiş Milletler Genel Kurulunca onaylanmadan kurulamazlar.

E) Birleşmiş Milletler Antlaşması'nda açıkça öngörülmemişlerdir.

55. Birleşmiş Milletler Güvenlik Konseyi aşağıdakilerin hangisinde aldığı bağlayıcı kararı "sivilleri koruma" şeklinde gerekçelendirmiştir?

A) Kore Savaşı (1950)

B) Süveyş Bunalımı (1956)

C) Prag Baharı (1968)

D) Irak'ın Kuveyt'i işgali (1990)

E) Libya Müdahalesi (2011)

ÖSYM

56.

I. Siyasal aktörlerin; sadakatlerini, beklentilerini ve siyasal eylemlerini kurumlar aracılığıyla üye devletler üzerinde yetkilere sahip olacak yeni bir merkeze kaydırmaları

II. Uluslararası sistemde anarşik yapıdan kurtulmak için söz konusu sistemde iş birliği ve düzeni tesis edecek bir hegemonik gücün varlığı altında siyasal aktörlerin bir araya gelmeleri

III. Oyuncuların, ödüller ve kayıpların artıp azalışı çerçevesinde, diğer tarafların muhtemel stratejilerini kendi stratejileriyle uyumlu kılabilmeleri

Yukarıdakilerden hangileri, Ernst Haas'ın siyasal entegrasyon tanımı kapsamında kabul edilebilir?

A) Yalnız I B) Yalnız II C) Yalnız III

D) I ve II E) II ve III

57. Realist jeopolitik teorisyenler aşağıdakilerden hangisini, ulusal gücün unsurları arasında saymaz?

A) Bir devletin askerî gücü

B) Bir devletin hükûmetinin karakteri

C) Bir devletin transnasyonel bağları

D) Bir devletin ülkesinin büyüklüğü

E) Bir devletin ülkesinin topografik özellikleri

58. "Demokratik Barış Teorisi" ile aşağıdaki uluslararası ilişkiler yaklaşımlarından hangisi arasında ilişki bulunmaktadır?

A) İngiliz Okulu B) Liberalizm

C) Neorealizm D) Post-yapısalcılık

E) Realizm

59. "Suriye krizinin niçin hâlâ çözülemediğini anlamak için bölgesel ve küresel güç dengelerine bakmalıyız."

Yukarıdaki cümlede, hangi uluslararası ilişkiler kuramının perspektifi yansıtılmaktadır?

A) Eleştirel Kuram B) İdealizm

C) Konstruktivizm D) Post-yapısalcılık

E) Realizm

60. "Yumuşak güç" ve "akıllı güç" kavramlarını uluslararası ilişkiler literatürüne kazandıran teorisyen aşağıdakilerden hangisidir?

A) Francis Fukuyama B) Joseph Nye

C) Hans Morgenthau D) Kenneth Waltz

E) Robert W. Cox

61. Aşağıdaki ülkelerden hangisi, G-20 üyesi değildir?

A) ABD B) Endonezya

C) Güney Kore D) İsrail

E) Suudi Arabistan

62. İslam Konferansı Örgütü, aşağıdaki olaylardan hangisine gösterilen tepki üzerine kurulmuştur?

A) Mescid-i Aksa'nın kundaklanması (1969)

B) Ürdün İç Savaşı (1970)

C) Arap-İsrail Savaşı (1973)

D) İsrail'in Lübnan'ı işgali (1982)

E) Süveyş Bunalımı (1956)

ÖSYM

63. Bir örgüt olarak Avrupa Birliğinin kendine özgü örgütlenme yapısı ve hukuki niteliğini ifade etmek için kullanılan kavram aşağıdakilerden hangisidir?

A) Birincillik
B) Hükûmetler arasılık
C) Primer hukuk
D) Subsidiarite
E) Supra-nasyonalite

64. Aşağıdakilerden hangisinin katılımıyla Şangay Beşlisi olarak bilinen yapı Şangay İşbirliği Örgütüne dönüşmüştür?

A) İran
B) Özbekistan
C) Türkmenistan
D) Rusya Federasyonu
E) Çin Halk Cumhuriyeti

65. Aşağıdakilerden hangisi, Avrupa Konseyinin gözlemci üyeleri arasında <u>yer almaz</u>?

A) Vatikan
B) Kanada
C) Malta
D) Meksika
E) Japonya

66.

I. Türkiye'deki üslerin Irak'a yönelik hava harekâtlarında kullanılması

II. Irak'ın Kuveyt cephesindeki asker sayısını azaltması için Türkiye'nin Irak sınırına asker kaydırması

III. Türkiye'nin Suudi Arabistan'da toplanan müttefik kuvvetlere birlik göndermesi

2 Ağustos 1990'da Irak'ın Kuveyt'i işgal etmesi sonrasında yaşanan Körfez Savaşı'nda ABD'nin Türkiye'ye bildirdiği yukarıdaki taleplerinden hangileri, dönemin hükûmeti tarafından kabul edilerek uygulanmıştır?

A) Yalnız I
B) Yalnız II
C) Yalnız III
D) I ve II
E) I, II ve III

67.

I. Bulgaristan'ın Türk azınlığa yönelik baskıları artırması

II. Yunanistan'ın Ege'de ihtilaflı bölgede petrol araması

III. Kürt sığınmacılar sorunu

Yukarıdaki dış politika krizlerinden Özal Hükûmetleri döneminde yaşananlar, aşağıdakilerin hangisinde bir arada verilmiştir?

A) Yalnız I
B) I ve II
C) I ve III
D) II ve III
E) I, II ve III

68. Türkiye'nin Aralık 1995 – Ocak 1996'da Yunanistan'la Kardak Kayalıkları yüzünden yaşadığı kriz, hangi ülkenin araya girmesiyle sona ermiştir?

A) Amerika Birleşik Devletleri
B) Almanya
C) Çin
D) İngiltere
E) Rusya Federasyonu

ÖSYM

69. Türkiye, aşağıdaki Birleşmiş Milletler misyonlarından hangisine kara ve deniz gücü ile katkı sağlamaktadır?

A) UNMIT
B) UNIFIL
C) MICAH
D) MINURCAT
E) MONUC

70. Türkiye, Birleşmiş Milletler Güvenlik Konseyinde en son hangi yıllarda geçici üye statüsüyle temsil edilmiştir?

A) 2005 – 2006
B) 2006 – 2007
C) 2008 – 2009
D) 2009 – 2010
E) 2011 – 2012

71. Son dönemde yaşanan ekonomik krizler yüzünden Avrupa Birliği üyesi bazı ülkelerde seçilmiş başbakanlar bir süreliğine yerlerini teknokratlara bırakmıştır.

Yukarıda ifade edilen şekilde bir değişim yaşayan ülke çifti aşağıdaki seçeneklerin hangisinde doğru olarak verilmiştir?

A) Almanya – İngiltere
B) Fransa – Polonya
C) Bulgaristan – Hollanda
D) Portekiz – İrlanda
E) İtalya – Yunanistan

72. "Avrasya Birliği**" projesini gündeme getiren, hayata geçmesi için aktif çaba sarf eden ülke aşağıdakilerden hangisidir?**

A) Ukrayna
B) Beyaz Rusya
C) Rusya
D) Çin
E) Hindistan

73. Aşağıdaki ülkelerden hangilerinin arasında, Dokdo/Takeshima Adalarının statüsü hakkında anlaşmazlık bulunmaktadır?

A) Güney Kore – Japonya
B) Rusya – Güney Kore
C) Japonya – Rusya
D) Rusya – Çin
E) Çin – Kuzey Kore

74. NATO, son dönemlerde geliştirdiği değişik programlar aracılığıyla çok sayıda devletle yeni ilişkiler kurmuştur.

Aşağıdakilerden hangisi, NATO'nun "Akdeniz Diyaloğu**" çerçevesinde iş birliği yaptığı devletlerden biri <u>değildir</u>?**

A) Fas
B) Suriye
C) Tunus
D) İsrail
E) Cezayir

75. Kafkaslar'da en son yaşanan geniş çaplı askerî çatışma, aşağıdaki ülkelerden hangileri arasında gerçekleşmiştir?

A) Ermenistan – Azerbaycan
B) Gürcistan – Azerbaycan
C) Gürcistan – Ermenistan
D) Rusya – Gürcistan
E) Türkiye – Ermenistan

TEST BİTTİ.
CEVAPLARINIZI KONTROL EDİNİZ.

ÖSYM

SINAVDA UYULACAK KURALLAR

1. **Sınav salonları kamera ile kayıt altına alınacaktır. Kamera kayıtlarının incelenmesinden sonra sınav kurallarına uymadığı tespit edilen adayların sınavları ÖSYM Yönetim Kurulunca geçersiz sayılacaktır.**

2. **Cep telefonu ile sınava girmek kesinlikle yasaktır.** Çağrı cihazı, telsiz, fotoğraf makinesi vb. araçlarla; cep bilgisayarı, kol ya da cep saati gibi her türlü bilgisayar özelliği bulunan cihazlarla; silah ve benzeri teçhizatla; müsvedde kâğıdı, defter, kitap, sözlük, sözlük işlevi olan elektronik aygıt, hesap cetveli, hesap makinesi, pergel, açıölçer, cetvel vb. araçlarla sınava girmek kesinlikle yasaktır. Bu araçlarla sınava girmiş adayların adı mutlaka Salon Sınav Tutanağına yazılacak, bu adayların sınavı geçersiz sayılacaktır. **Sınava kalem, silgi, kalemtıraş, saat vb. araçla ve kulaklık, küpe, broş vb. takı, herhangi bir metal eşya ile girmek de kesinlikle yasaktır. Yiyecek, içecek vb. tüketim malzemeleri de sınava getirilemez. Adaylar sınava şeffaf şişe içerisinde su getirebilecektir.**

3. Bu sınav için verilen toplam cevaplama süresi **150 dakikadır.** Sınav başladıktan sonra **ilk 110** ve **son 15** dakika içinde adayın sınavdan çıkmasına kesinlikle izin verilmeyecektir. **Bu süreler dışında, cevaplamayı sınav bitmeden tamamlarsanız cevap kâğıdınızı ve soru kitapçığınızı salon görevlilerine teslim ederek salonu terk edebilirsiniz. Bildirilen sürelere aykırı davranışlardan adayın kendisi sorumludur.**

4. **Sınav salonundan ayrılan aday, her ne sebeple olursa olsun, tekrar sınava alınmayacaktır.**

5. Sınav süresince görevlilerle konuşmak, görevlilere soru sormak yasaktır. Aynı şekilde görevlilerin de adaylarla yakından ve alçak sesle konuşmaları ayrıca adayların birbirinden kalem, silgi vb. şeyleri istemeleri kesinlikle yasaktır.

6. Sınav sırasında, görevlilerin her türlü uyarısına uymak zorundasınız. Sınavınızın geçerli sayılması, her şeyden önce, sınav kurallarına uymanıza bağlıdır. Kurallara aykırı davranışta bulunanların ve yapılacak uyarılara uymayanların kimlik bilgileri Salon Sınav Tutanağına yazılacak ve sınavları geçersiz sayılacaktır.

7. Sınav sırasında kopya çeken, çekmeye kalkışan, kopya veren, kopya çekilmesine yardım edenlerin kimlik bilgileri Salon Sınav Tutanağına yazılacak ve bu adayların sınavları geçersiz sayılacaktır.

   Adayların test sorularına verdikleri cevapların dağılımları bilgi işlem yöntemleriyle incelenecek, bu incelemelerden elde edilen bulgular bireysel ya da toplu olarak kopya çekildiğini gösterirse kopya eylemine katılan adayın/adayların sınavı geçersiz sayılacak ayrıca 2 yıl boyunca ÖSYM tarafından düzenlenen tüm sınavlara başvurusu yasaklanabilecektir.

   Sınav görevlileri bir salondaki sınavın, kurallara uygun biçimde yapılmadığını, toplu kopya girişiminde bulunulduğunu raporlarında bildirdiği takdirde, ÖSYM bu salonda sınava giren tüm adayların sınavını geçersiz sayabilir.

8. Cevap kâğıdında doldurmanız gereken alanlar bulunmaktadır. Bu alanları doldurunuz. Cevap kâğıdınızı başkaları tarafından görülmeyecek şekilde tutmanız gerekmektedir. Cevap kâğıdına yazılacak her türlü yazıda ve yapılacak bütün işaretlemelerde kurşun kalem kullanılacaktır. Sınav süresi bittiğinde cevapların cevap kâğıdına işaretlenmiş olması gerekir. Soru kitapçığına işaretlenen cevaplar geçerli değildir.

9. Soru kitapçığınızı alır almaz kapağında bulunan ilgili alanları doldurunuz. Size söylendiği zaman, sayfaların eksik olup olmadığını, kitapçıkta basım hatalarının bulunup bulunmadığını ve soru kitapçığının her sayfasında basılı bulunan soru kitapçık numarasının, kitapçığın ön kapağında basılı soru kitapçık numarasıyla aynı olup olmadığını kontrol ediniz. Soru kitapçığınızın sayfası eksik ya da basımı hatalıysa değiştirilmesi için salon başkanına başvurunuz.

   Size verilen soru kitapçığının numarasını cevap kâğıdınızdaki "Soru Kitapçık Numarası" alanına yazınız ve kodlayınız. Cevap kâğıdınızdaki "Soru kitapçık numaramı doğru kodladım." kutucuğunu işaretleyiniz.

   Soru kitapçığı üzerinde yer alan Soru Kitapçık Numarasını doğru kodladığınızı beyan eden alanı imzalayınız.

10. Sınav sonunda soru kitapçıkları toplanacak ve ÖSYM'de incelenecektir. Soru kitapçığınızın sayfalarını koparmayınız. Soru kitapçığının bir sayfası bile eksik çıkarsa sınavınız geçersiz sayılacaktır.

11. Cevap kâğıdına ve soru kitapçığına yazılması ve işaretlenmesi gereken bilgilerde bir eksiklik ve/veya yanlışlık olması hâlinde sınavınızın değerlendirilmesi mümkün olamamaktadır, bu husustaki özen yükümlülüğü ve sorumluluk size aittir.

12. Soru kitapçığının sayfalarındaki boş yerleri müsvedde için kullanabilirsiniz.

13. Soruları ve/veya bu sorulara verdiğiniz cevapları ayrı bir kâğıda yazıp bu kâğıdı dışarı çıkarmanız kesinlikle yasaktır.

14. **Her testin cevaplarını cevap kâğıdındaki ilgili alana işaretleyiniz.**

15. Sınav salonundan ayrılmadan önce, soru kitapçığınızı ve cevap kâğıdınızı salon görevlilerine eksiksiz olarak teslim etmeyi unutmayınız.

Bu testlerin her hakkı saklıdır. Hangi amaçla olursa olsun, testlerin tamamının veya bir kısmının Merkezimizin yazılı izni olmadan kopya edilmesi, fotoğrafının çekilmesi, herhangi bir yolla çoğaltılması, yayımlanması ya da kullanılması yasaktır. Bu yasağa uymayanlar gerekli cezai sorumluluğu ve doğacak tüm mali külfeti peşinen kabullenmiş sayılır.

Baskı: METEKSAN A.Ş. - Ankara

TODAİE
04 MAYIS 2013
GENEL YETENEK VE GENEL KÜLTÜR TESTİ

1. E	31. B
2. B	32. D
3. A	33. D
4. C	34. E
5. A	35. C
6. C	36. E
7. C	37. D
8. E	38. C
9. D	39. B
10. C	40. E
11. E	41. A
12. A	42. C
13. B	43. C
14. A	44. A
15. E	45. E
16. D	46. C
17. B	47. B
18. E	48. D
19. A	49. A
20. C	50. B
21. A	51. B
22. B	52. D
23. B	53. A
24. E	54. C
25. B	55. C
26. A	56. D
27. D	57. E
28. A	58. A
29. C	59. B
30. B	60. C

ÖSYM

TODAİE
04 MAYIS 2013
ALAN BİLGİSİ TESTİ

1. D
2. B
3. E
4. B
5. E
6. C
7. B
8. E
9. D
10. B
11. A
12. D
13. A
14. E
15. C
16. E
17. A
18. D
19. C
20. B
21. E
22. C
23. A
24. D
25. E
26. B
27. E
28. A
29. D
30. A
31. B
32. A
33. D
34. E
35. C
36. C
37. B
38. D
39. E
40. C
41. A
42. D
43. C
44. A
45. A
46. D
47. E
48. B
49. E
50. B
51. A
52. C
53. B
54. D
55. E
56. A
57. C
58. B
59. E
60. B
61. D
62. A
63. E
64. B
65. C
66. D
67. E
68. A
69. B
70. D
71. E
72. C
73. A
74. B
75. D

ÖSYM